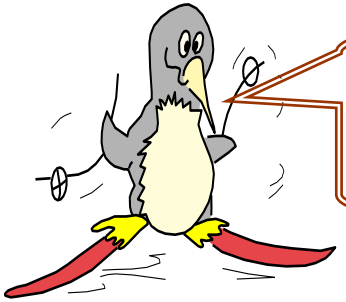

5.ª____ Grupo 1 Nome:_____ N.º_____ Data:_____

Qual o Regime Alimentar destes animais?

Animal	De que se alimenta?	Regime alimentar
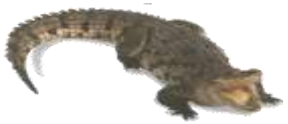 Crocodilo		
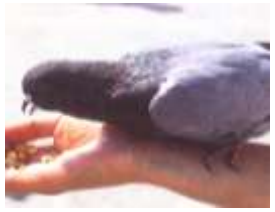 Pombo		
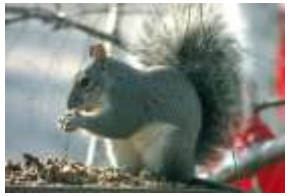 Esquilo		
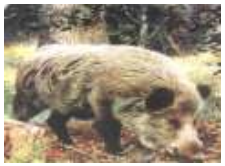 Javali		

Animal	De que se alimenta?	Regime alimentar
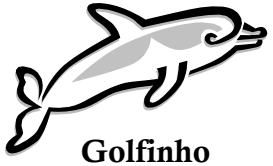 Golfinho		
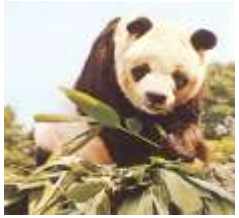 Panda		
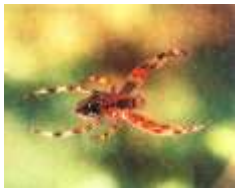 Aranha		
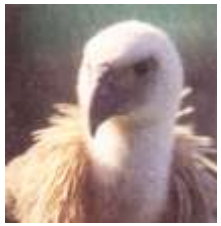 Abutre		

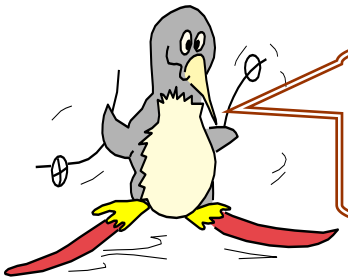

5.ª____ Grupo 2 Nome:_____ N.º_____ Data:_____

Qual o Regime Alimentar destes animais?

Animal	De que se alimenta?	Regime alimentar
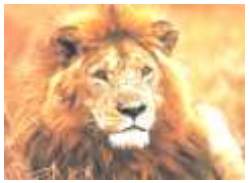 Leão		
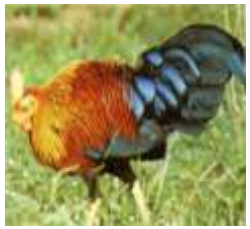 Galo		
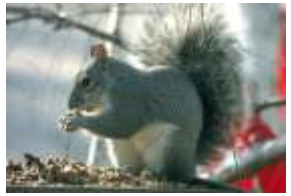 Esquilo		
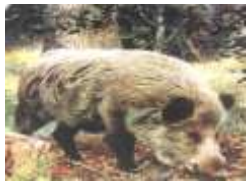 Javali		

Animal	De que se alimenta?	Regime alimentar
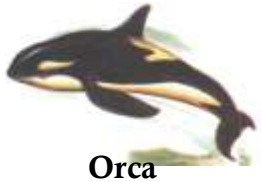 Orca		
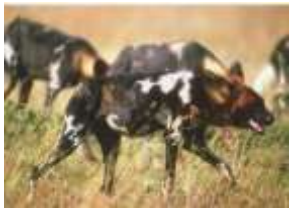 Hiena		
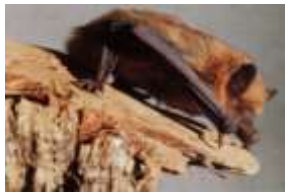 Morcego		
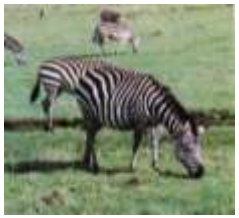 Zebra		

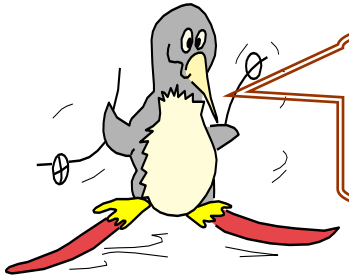

5.º____ Grupo 3 Nome:_____ N.º_____ Data:_____

Qual o Regime Alimentar destes animais?

Animal	De que se alimenta?	Regime alimentar
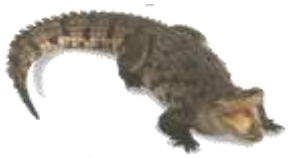 Crocodilo		
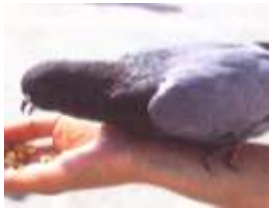 Pombo		
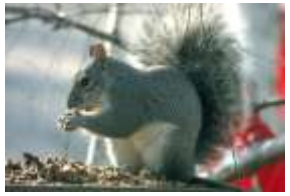 Esquilo		
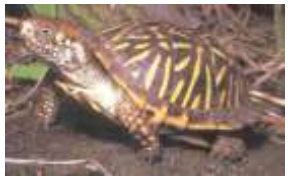 Tartaruga		

Animal	De que se alimenta?	Regime alimentar
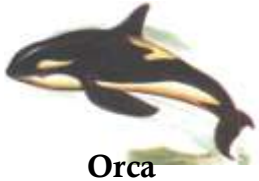 Orca		
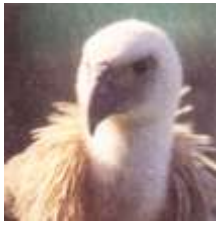 Abutre		
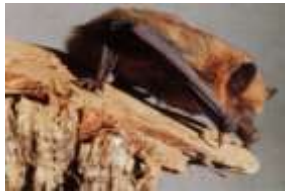 Morcego		
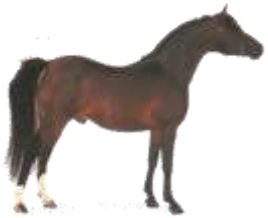 Cavalo		

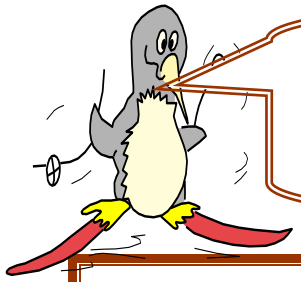

5.ª____ Grupo 4 Nome:_____ N.º_____ Data:_____

Qual o Regime Alimentar destes animais?

Animal	De que se alimenta?	Regime alimentar
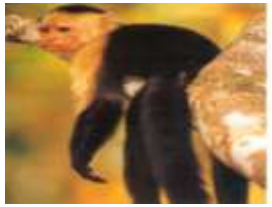 Macaco		
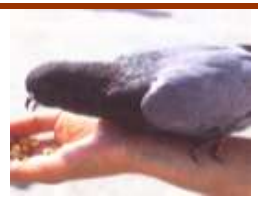 Pombo		
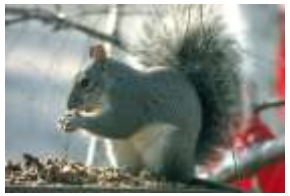 Esquilo		
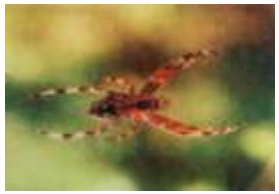 Aranha		

Animal	De que se alimenta?	Regime alimentar
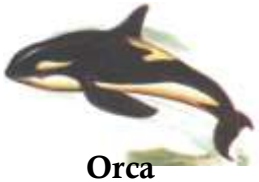 Orca		
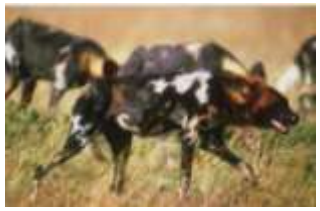 Hiena		
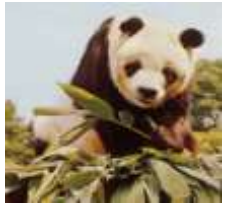 Panda		
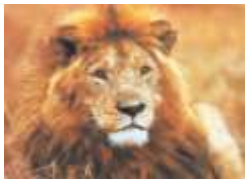 Leão		